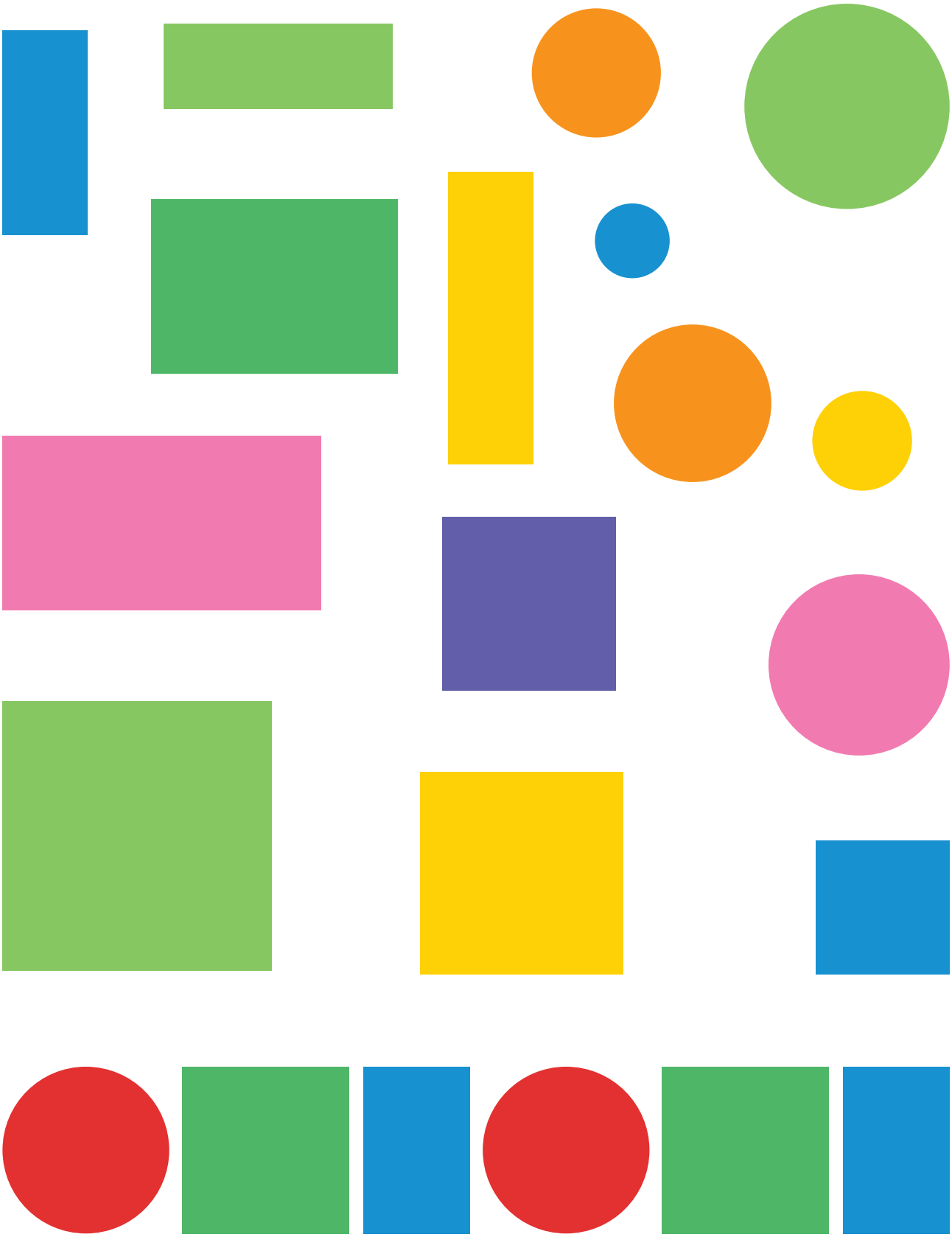

Otocz czerwoną pętlą koła, zieloną – kwadraty, a niebieską – prostokąty. Porównaj liczbę figur w pętlach.

Powiedz, jak nazywa się pierwsza, druga... szósta figura.

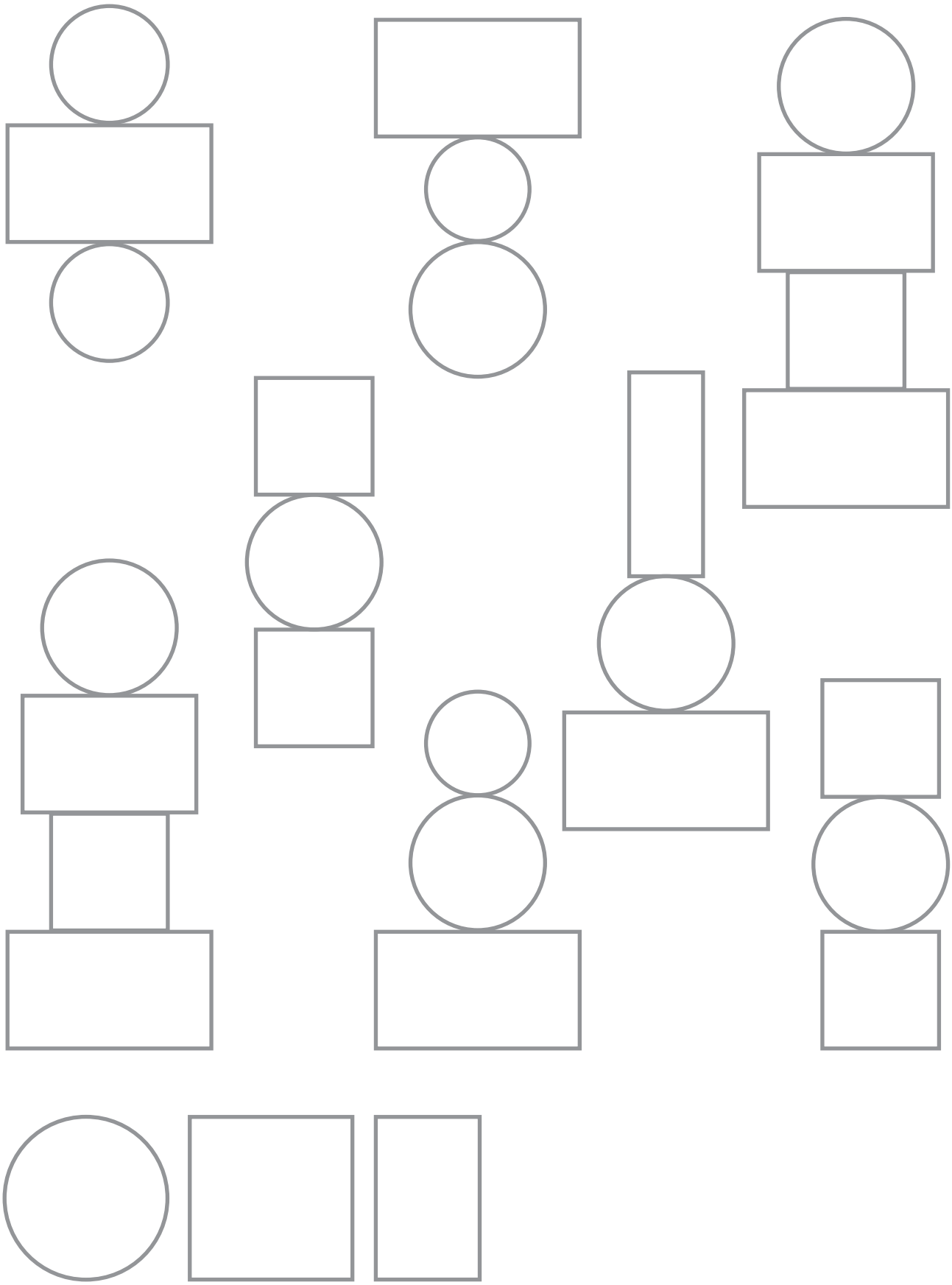

Odszukaj takie same budowle. Pokoloruj je jednakowo.

Dokończ rysować figury według wzoru (rytmu) z poprzedniej karty. Pokoloruj je na odpowiednie kolory.

Narysuj tyle elementów, ile wskazuje liczba.

	10	8	9
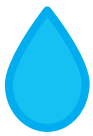			
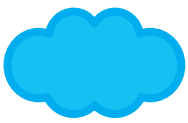	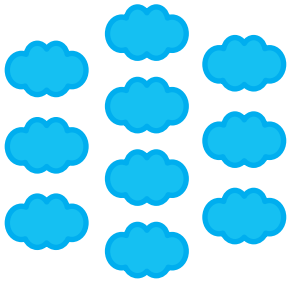		
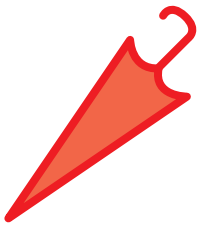			

Połącz pętle z odpowiednimi liczbami.

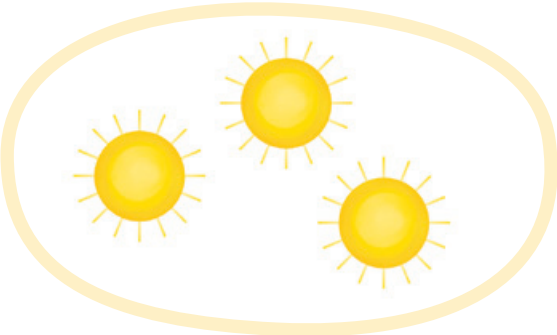

10

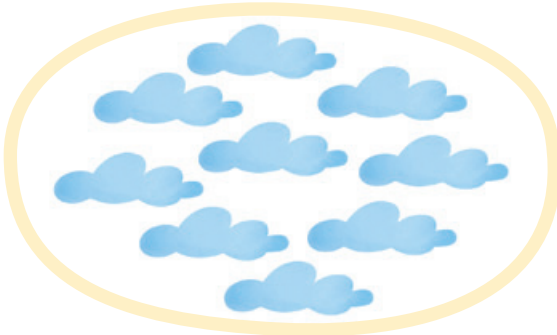

7

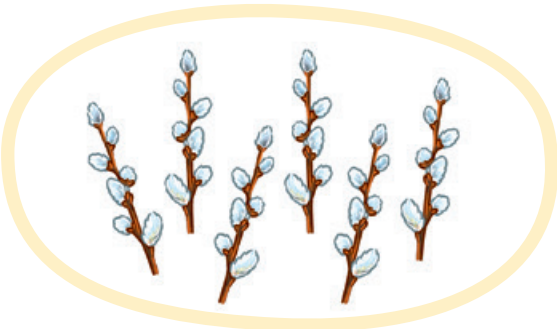

5

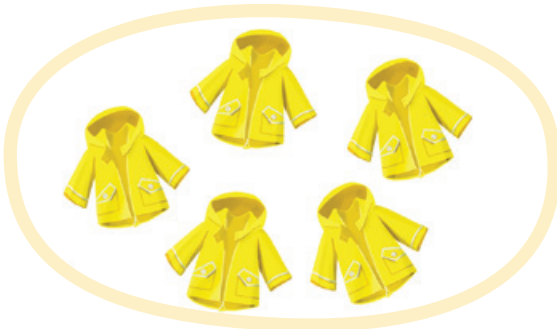

9

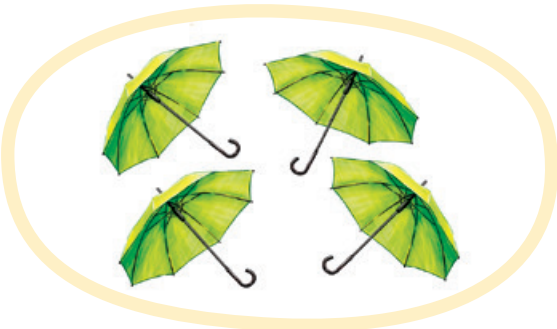

3

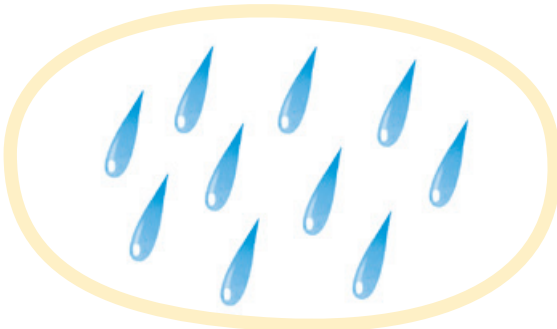

6

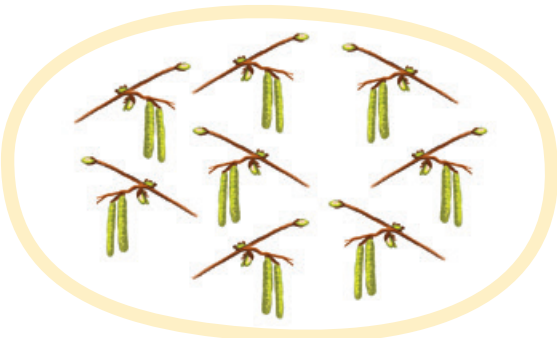

8

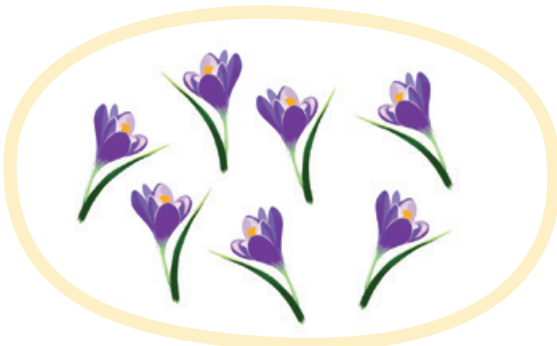

4

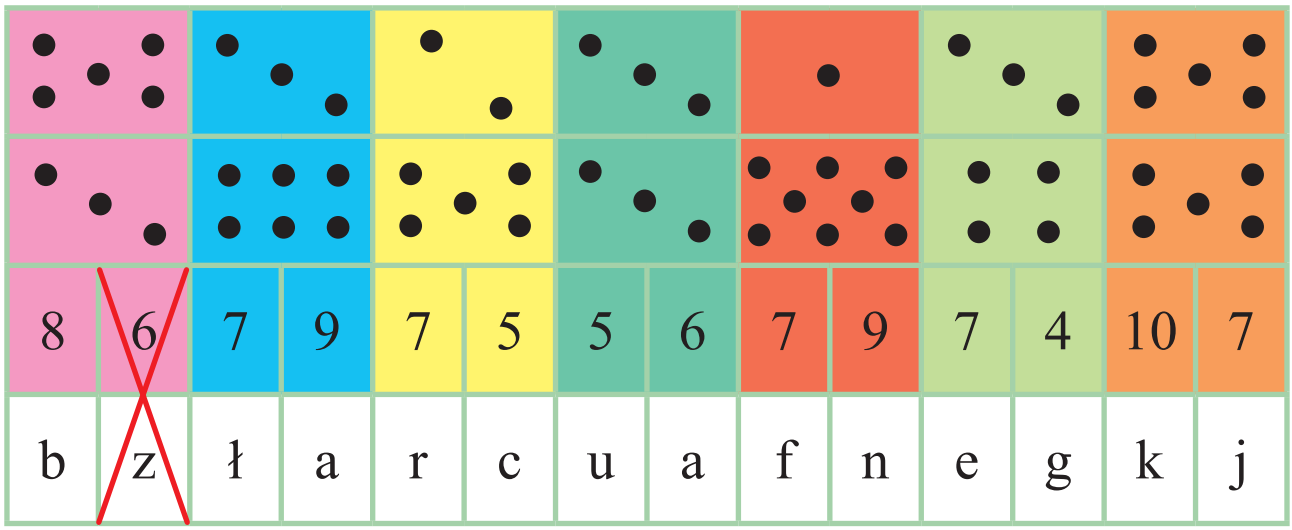

Policz, ile jest kropek w każdej kolumnie. Skreśl nieprawidłowy wynik wraz z towarzyszącą mu literą. Z pozostałych liter odczytaj wyraz.

8	~~6~~	7	9	7	5	5	6	7	9	7	4	10	7
b	~~z~~	ł	a	r	c	u	a	f	n	e	g	k	j

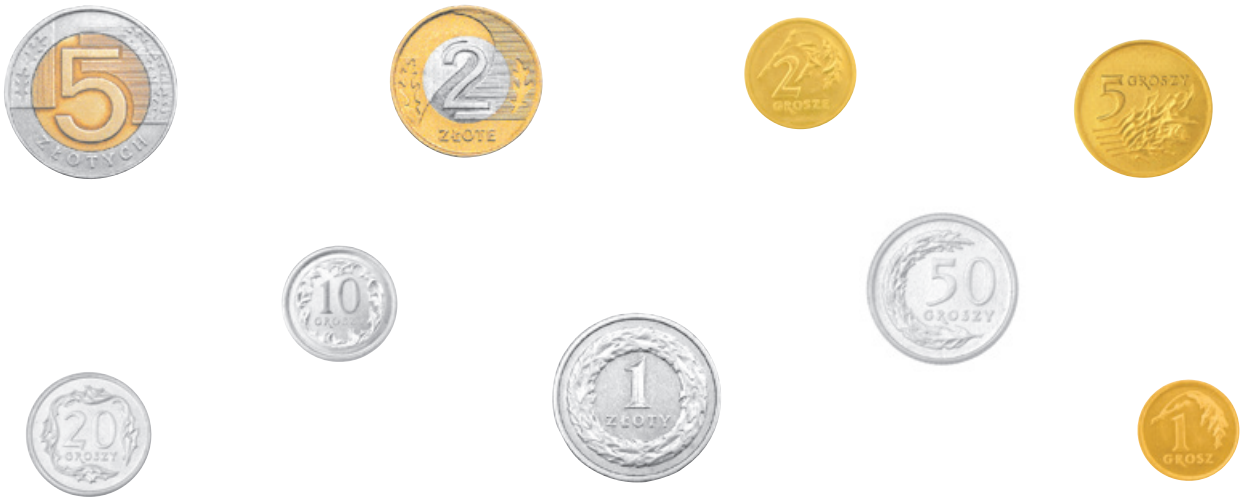

Połącz liniami zdjęcia monet z odpowiednimi okienkami. Zacznij od tej monety, która ma najmniejszą wartość.
